INVALSI 2006/2007

Alunno : _____ Data: _____

4. Quattro bambini: Chiara: 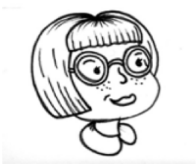 Mara: 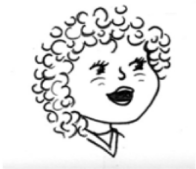

Emilio: 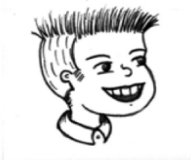 Patrizio: 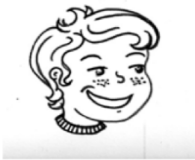

questa settimana hanno mangiato alla mensa scolastica nei seguenti giorni:

lunedì	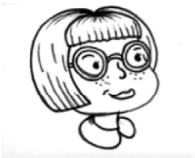	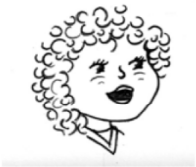	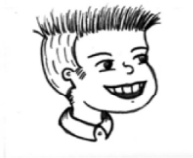	
martedì	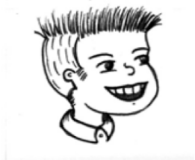	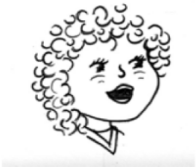		
mercoledì	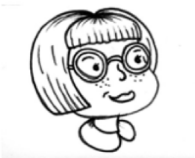	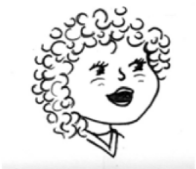	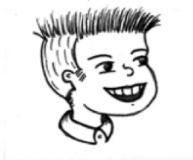	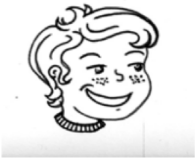
giovedì	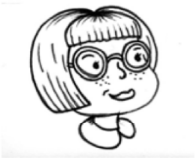	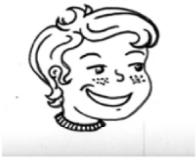	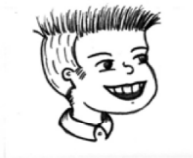	
venerdì	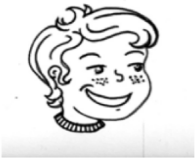	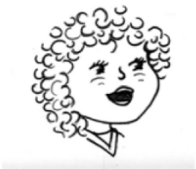		

Quanti pasti sono stati serviti in tutta la settimana a quei bambini?

☐ A. 25

☐ B. 14

☐ C. 7